Pas jou stukke by die vorms.

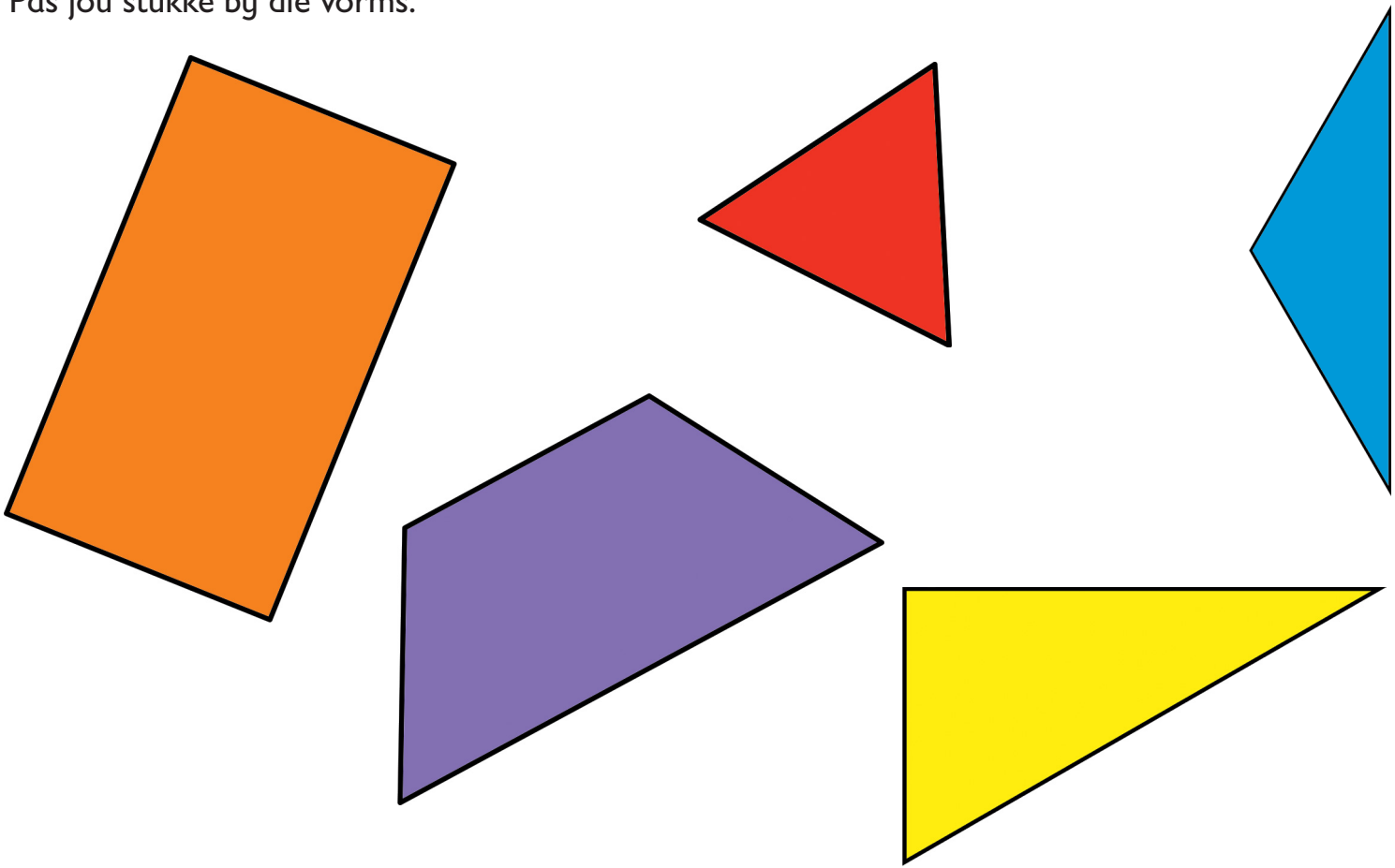

Pas jou stukke by die vorms.

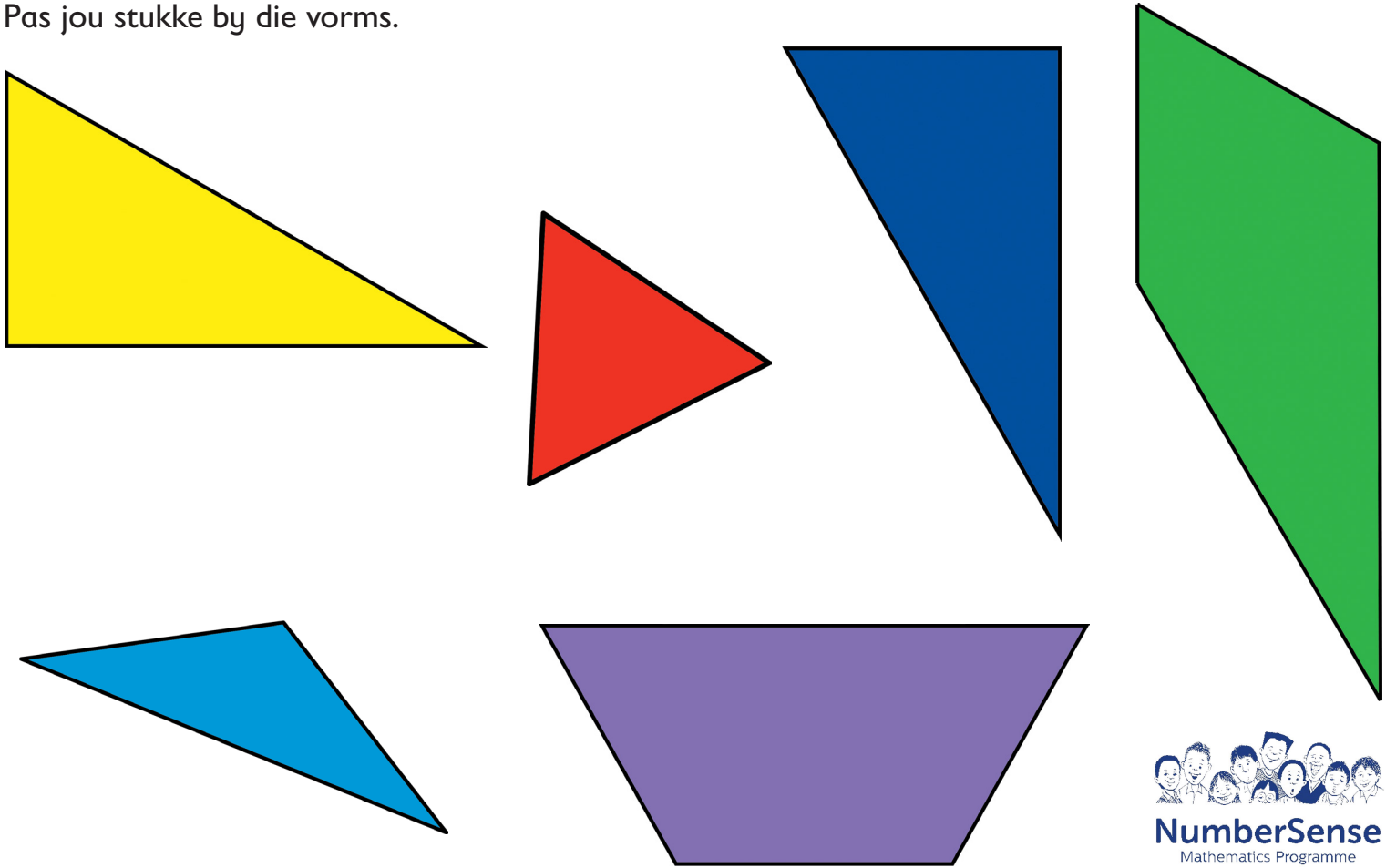

NumberSense
Mathematics Programme
www.NumberSense.co.za

Pas jou stukke by die vorms.

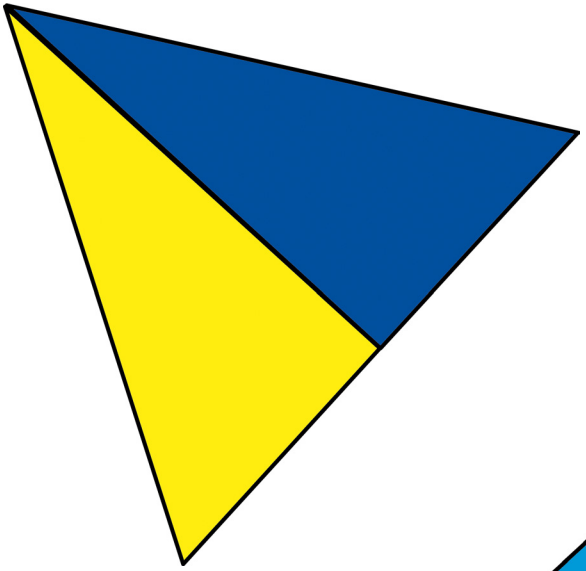

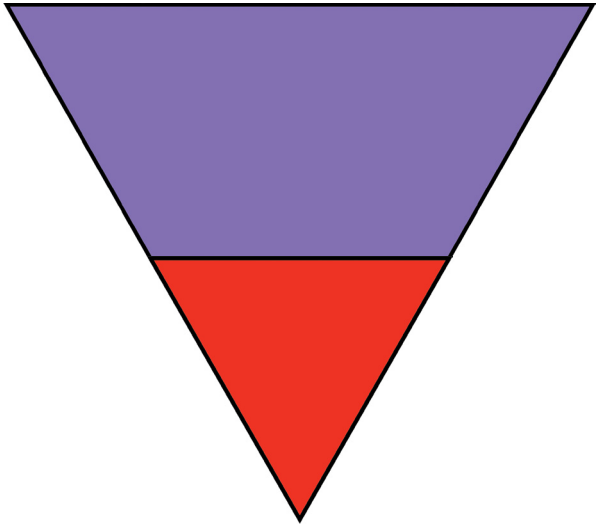

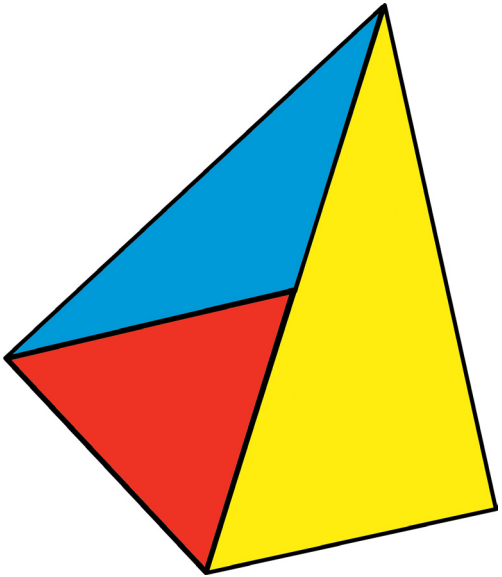

Pas jou stukke by die vorms.

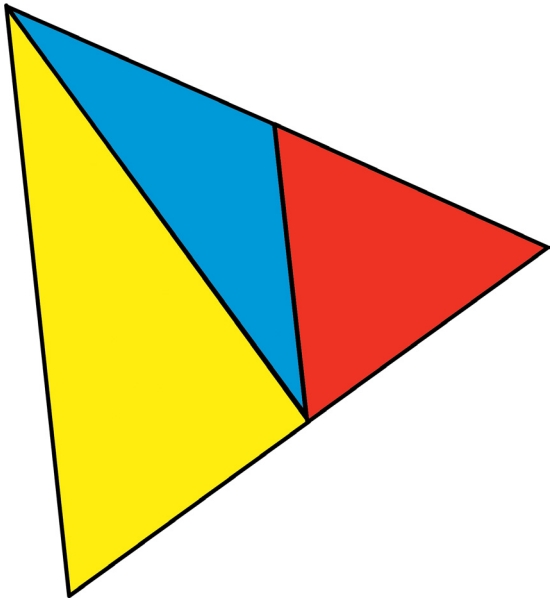

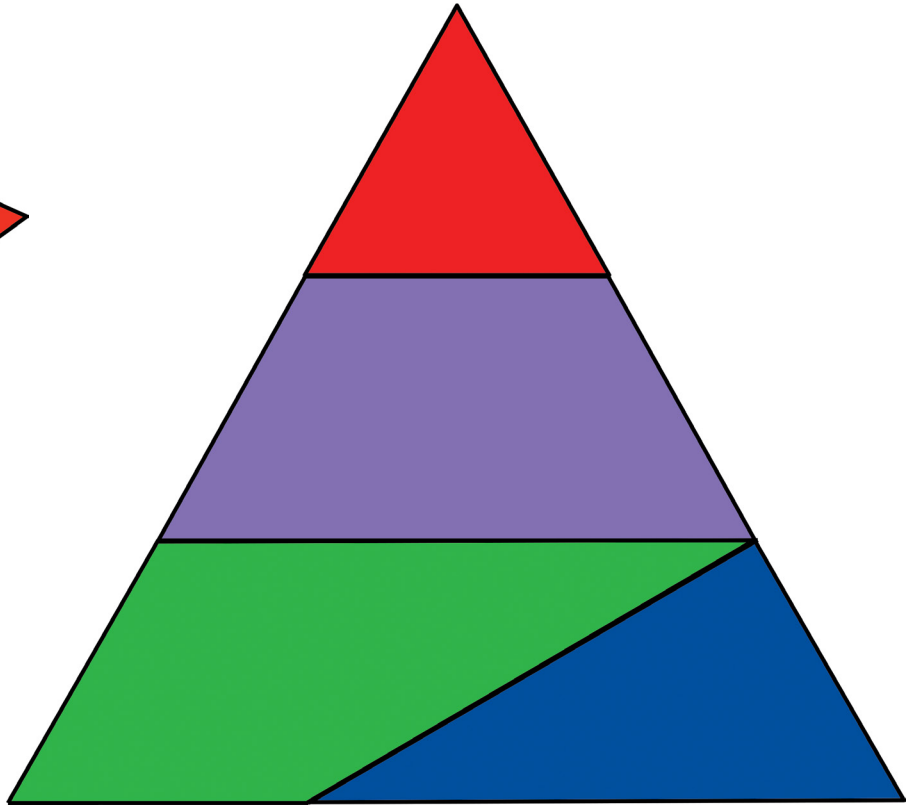

Maak die vorms.

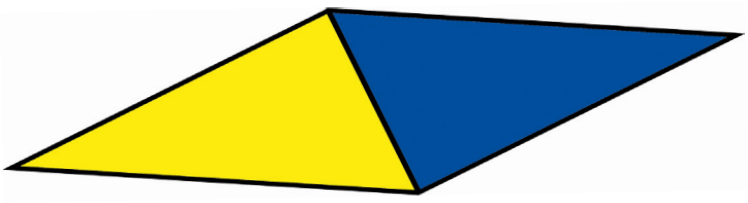

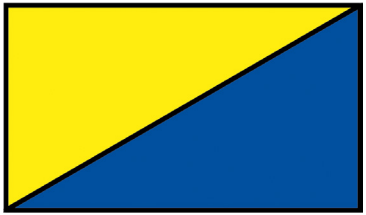

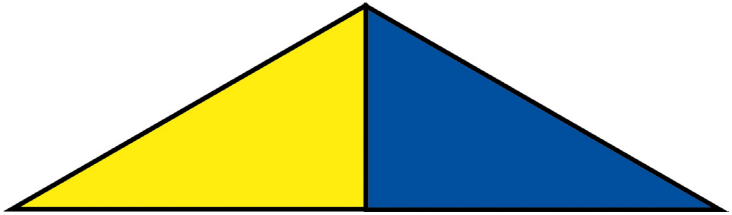

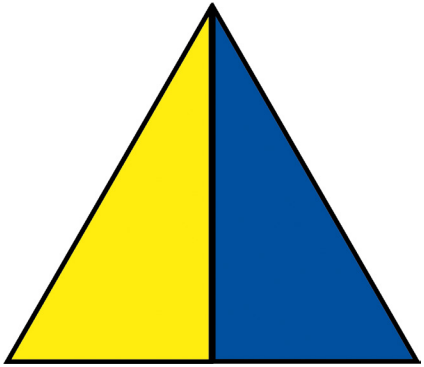

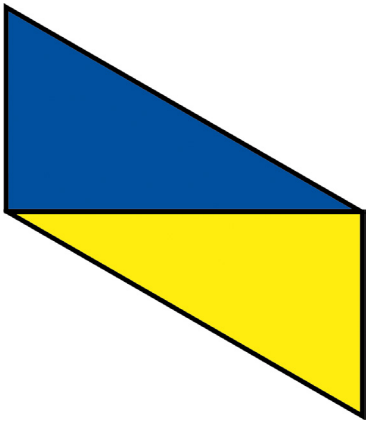

Maak die huise.

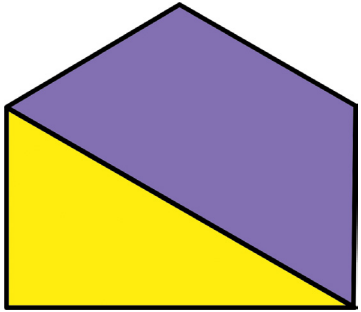

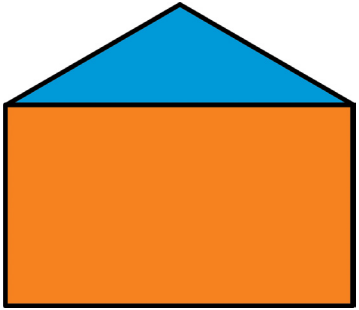

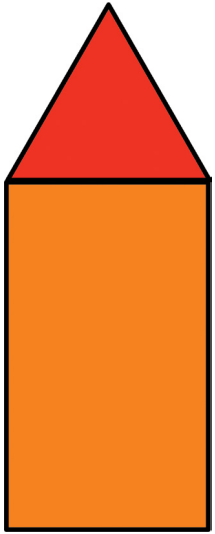

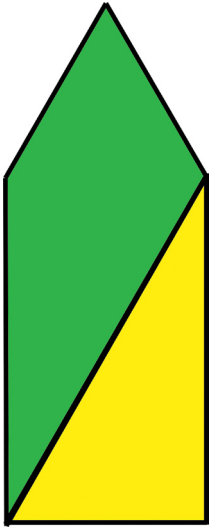

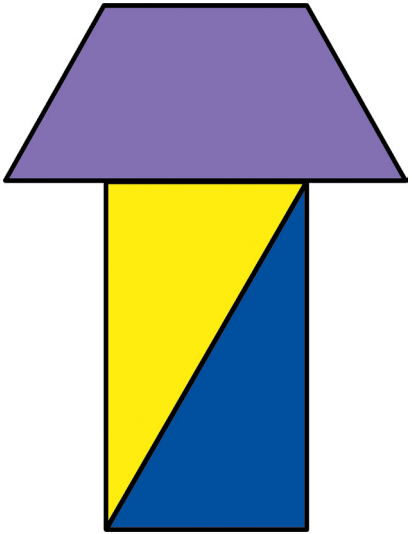

Sit stukke 5 en 6 teen mekaar om elke vorm te maak.

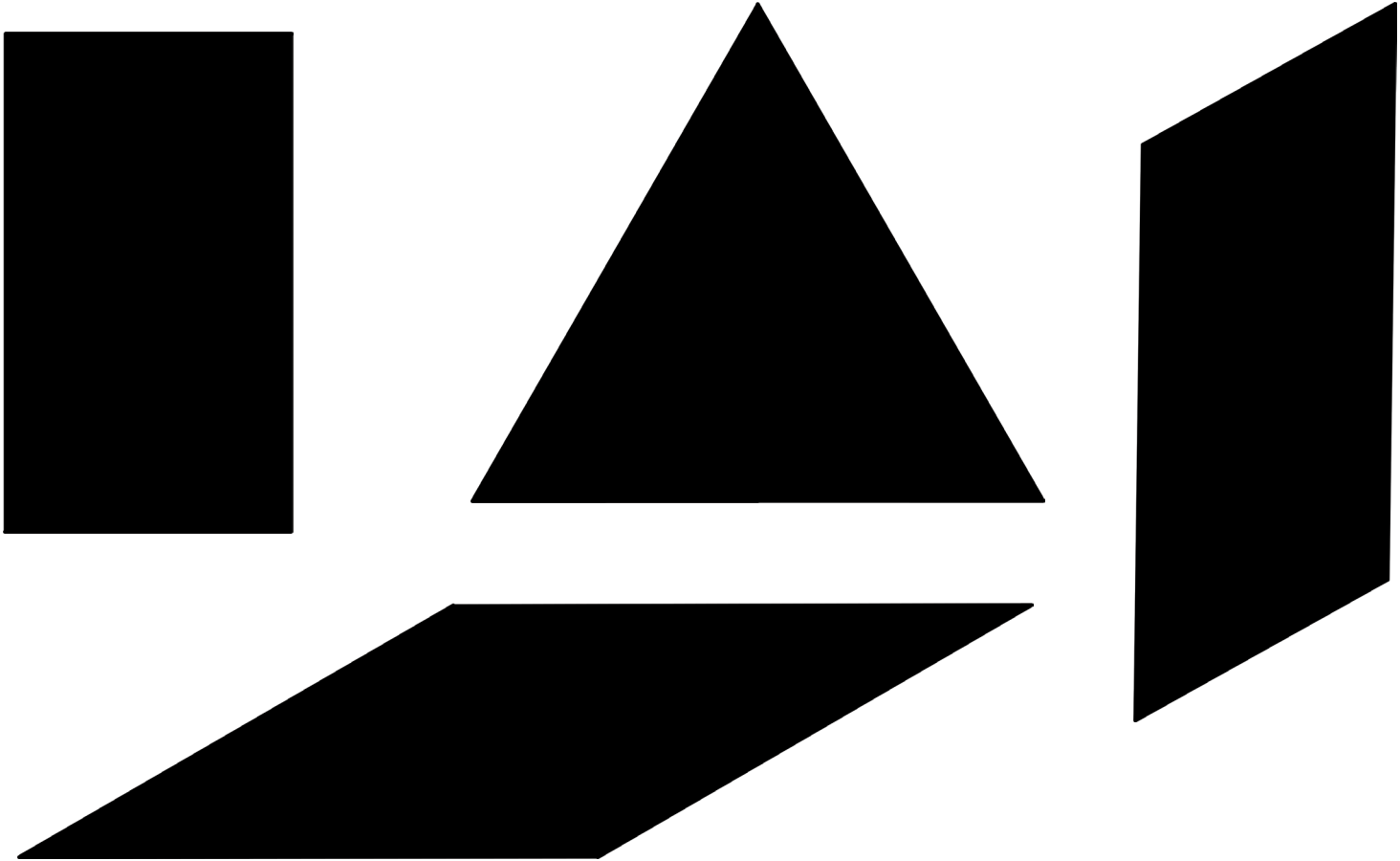

Sit stukke 1 en 7 teen mekaar om elke vorm te

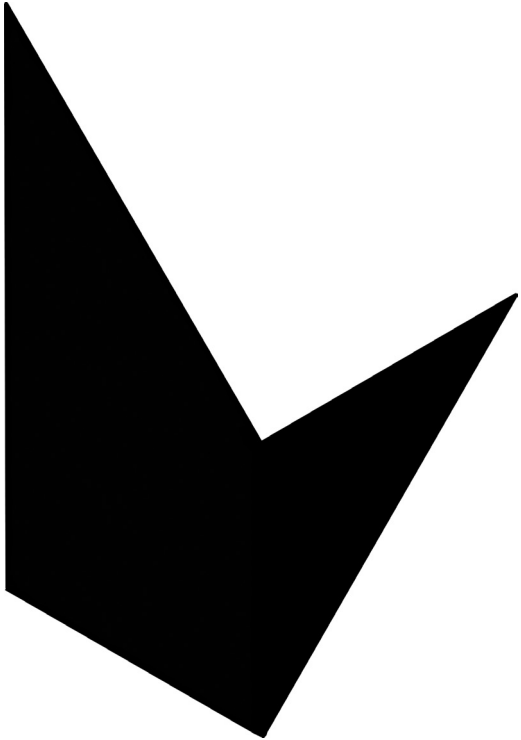

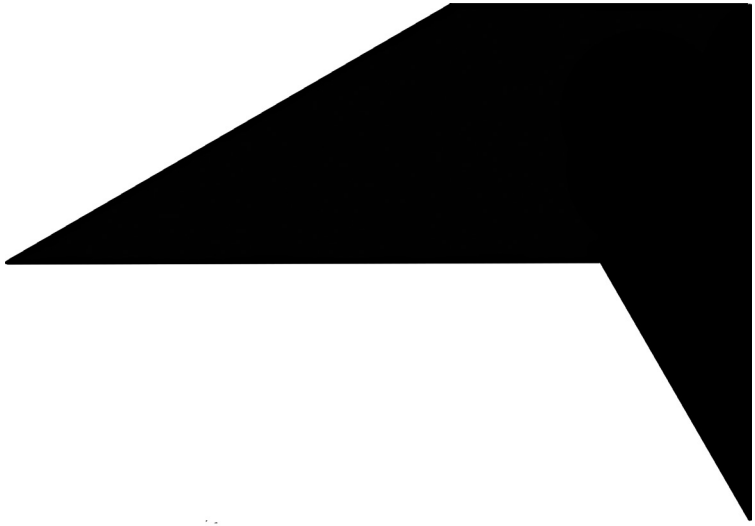

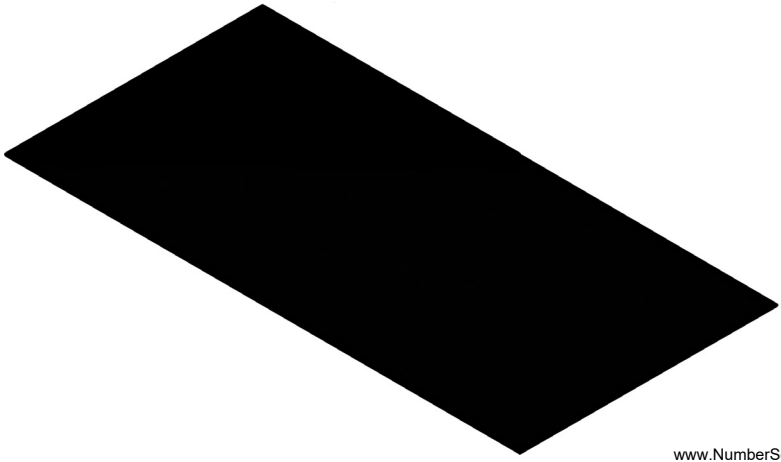

Sit stukke 1 en 7 teen mekaar om elke vorm te maak.

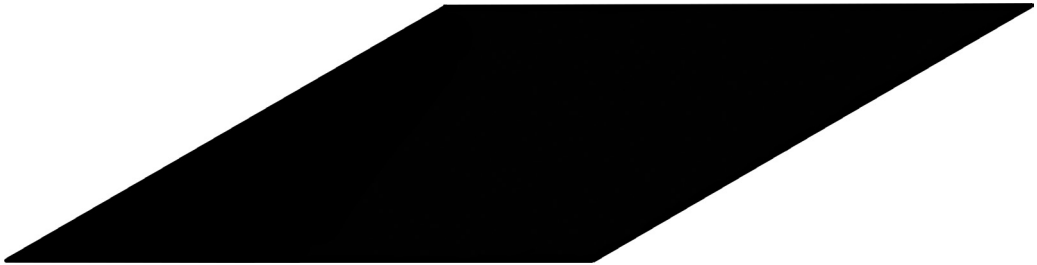

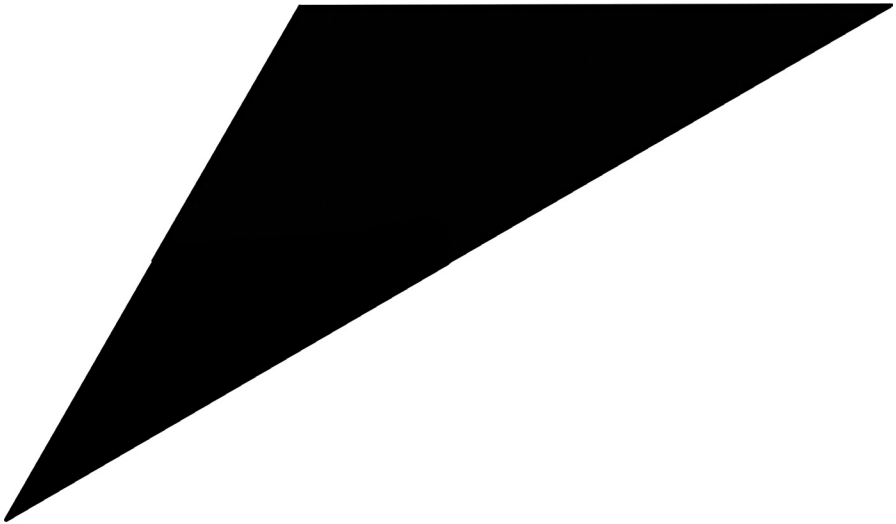

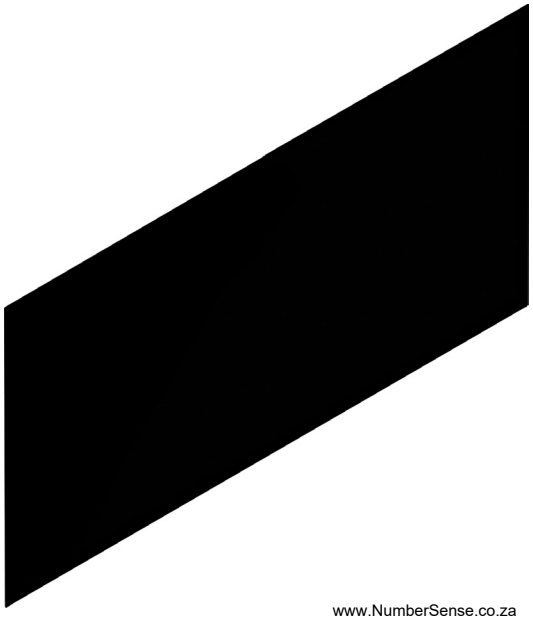

Trek elke keer rondom die vorm op 'n stuk papier af om te wys wat jou antwoord is.

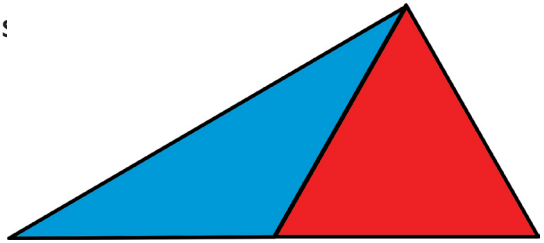

1. Hoeveel verskillende vorms kan jy maak deur stuk 1 en stuk 2 teen mekaar te sit?

2. Hoeveel verskillende vorms kan jy maak deur stuk 1 en stuk 3 teen mekaar te sit?

3. Hoeveel verskillende vorms kan jy maak deur stuk 1 en stuk 4 teen mekaar te sit?

4. Hoeveel verskillende vorms kan jy maak deur stuk 1 en stuk 5 teen mekaar te sit?

5. Hoeveel verskillende vorms kan jy maak deur stuk 1 en stuk 7 teen mekaar te sit?

Gebruik stukke 1, 4 en 5 om elke vorm te maak.

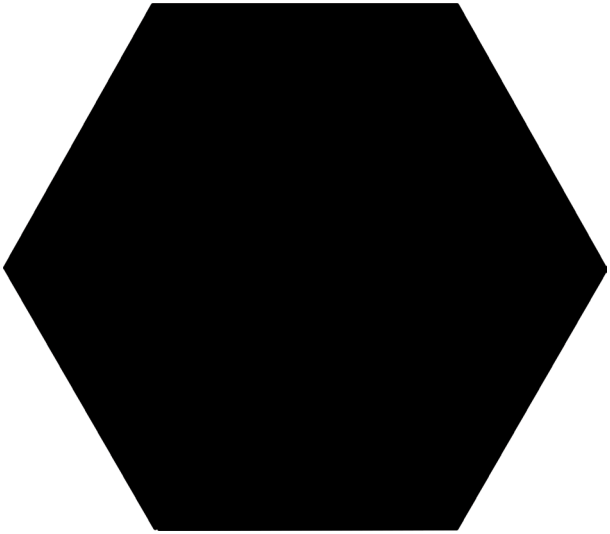

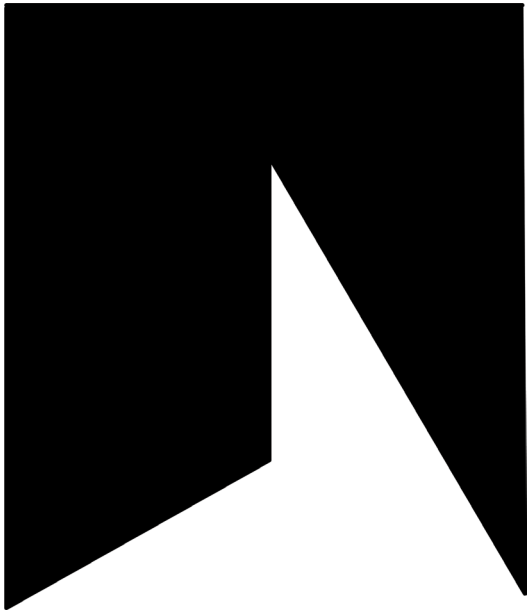

Gebruik stukke 3, 5 en 6 om elke vorm te maak.

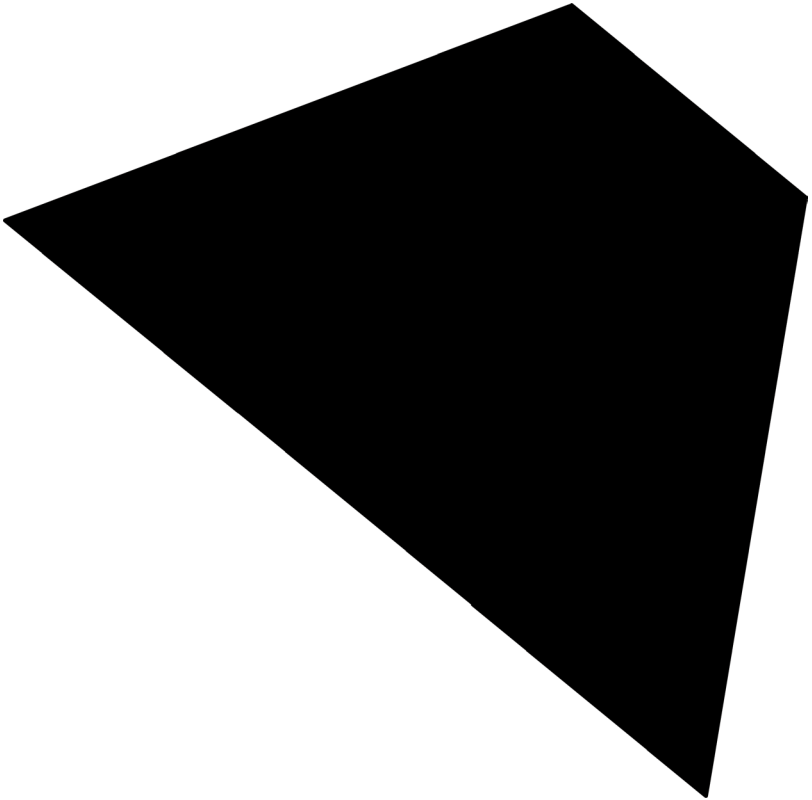

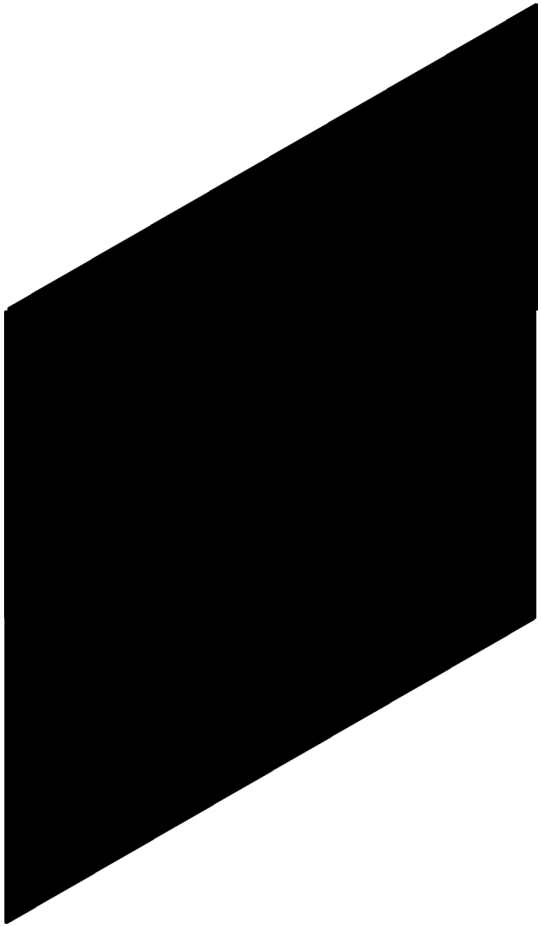

Gebruik al die stukke om die prent te maak.

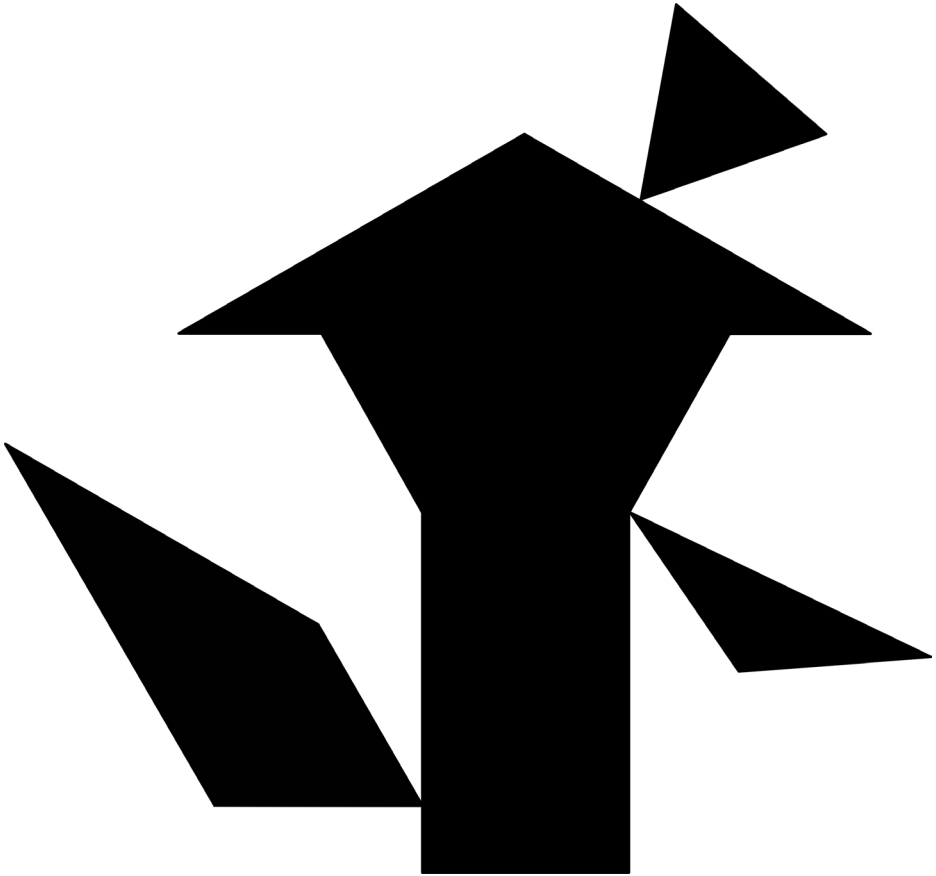

Gebruik al die stukke om die prent te maak.

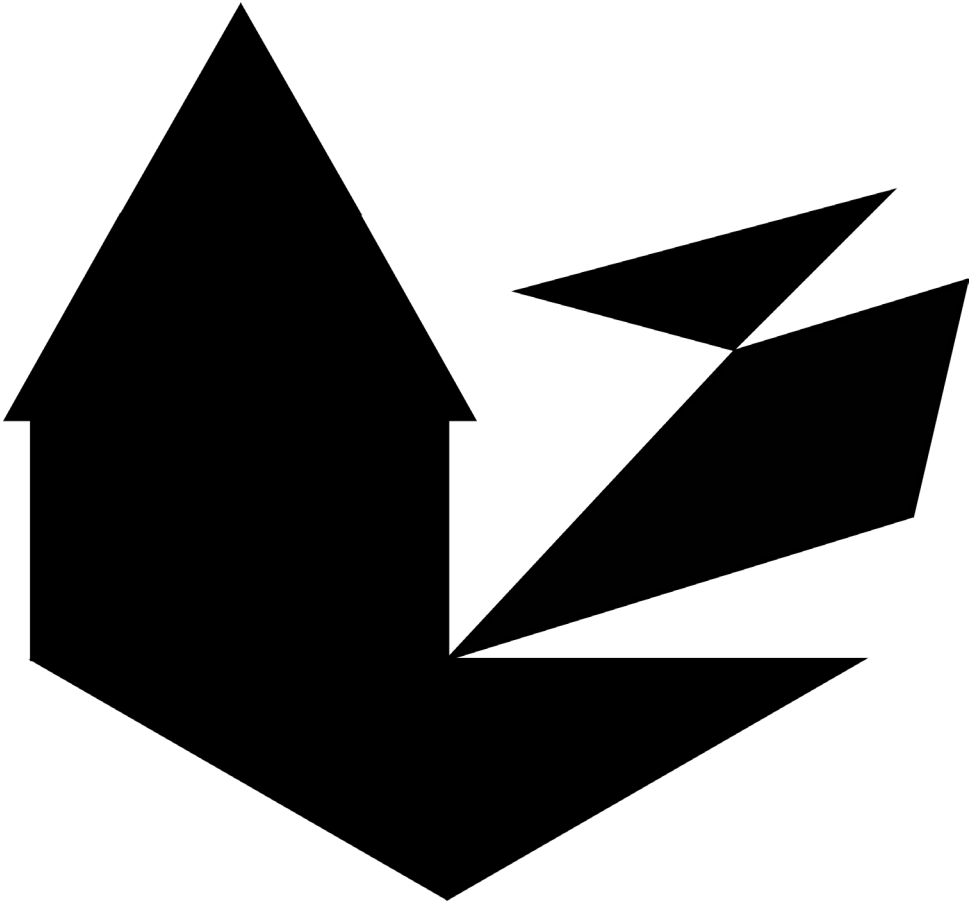

Gebruik al die stukke om die prent te maak.

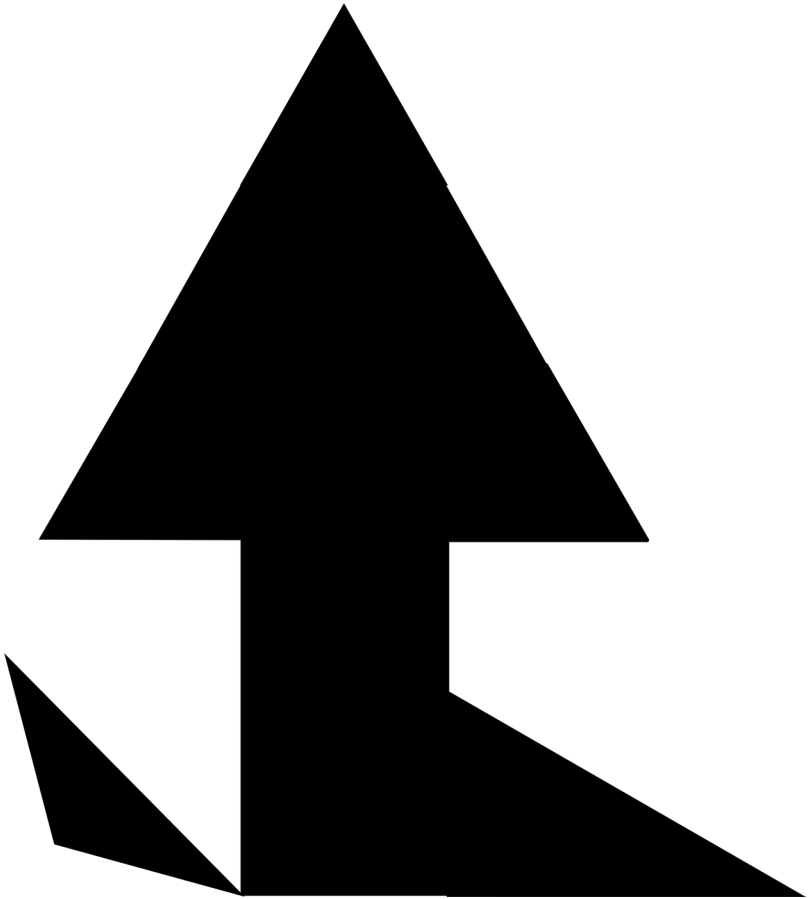

NumberSense
Mathematics Programme
www.NumberSense.co.za

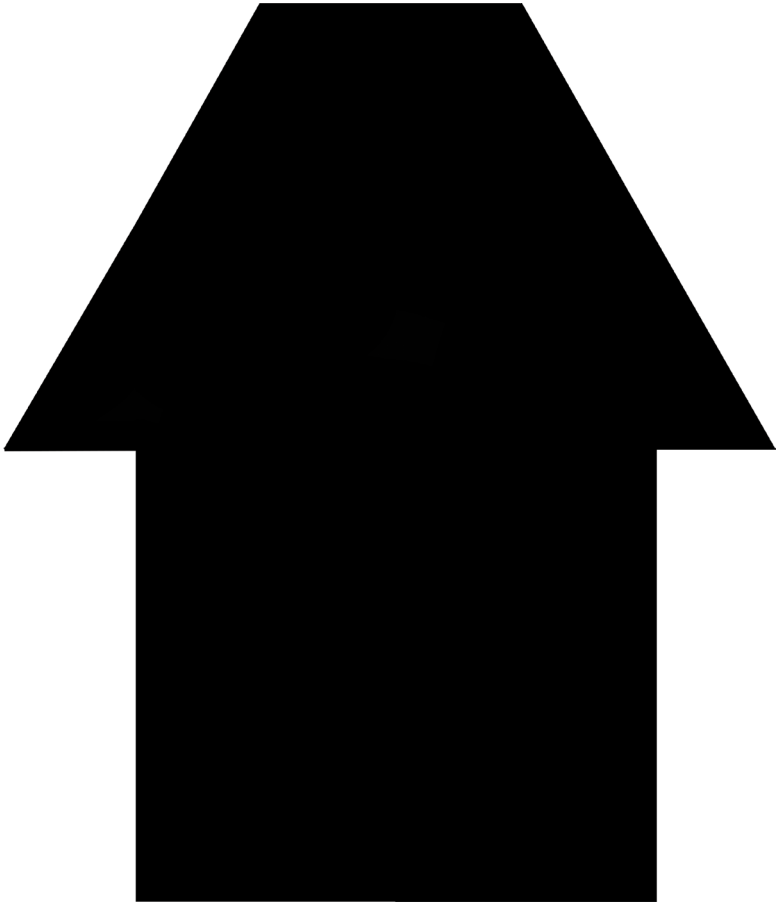

Gebruik al die stukke om die prent te maak.

Trek elke keer rondom die vorm op ’n stuk papier af om te wys wat jou antwoord is.

1. Hoeveel verskillende vorms kan jy maak deur stuk 2 en stuk 3 teen mekaar te sit?

2. Hoeveel verskillende vorms kan jy maak deur stuk 2 en stuk 4 teen mekaar te sit?

3. Hoeveel verskillende vorms kan jy maak deur stuk 2 en stuk 5 teen mekaar te sit?

4. Hoeveel verskillende vorms kan jy maak deur stuk 2 en stuk 7 teen mekaar te sit?

5. Hoeveel verskillende vorms kan jy maak deur stuk 3 en stuk 4 teen mekaar te sit?

6. Hoeveel verskillende vorms kan jy maak deur stuk 3 en stuk 5 teen mekaar te sit?

7. Hoeveel verskillende vorms kan jy maak deur stuk 3 en stuk 7 teen mekaar te sit?

Trek elke keer rondom die vorm op ’n stuk papier af om te wys wat jou antwoord is.

1. Maak ’n reghoek met enige twee stukke. Op hoeveel verskillende maniere kan jy dit doen?

2. Maak ’n reghoek met enige drie stukke. Op hoeveel verskillende maniere kan jy dit doen?

3. Maak ’n reghoek met enige vier stukke. Op hoeveel verskillende maniere kan jy dit doen?

4. Maak ’n reghoek met enige vyf stukke. Op hoeveel verskillende maniere kan jy dit doen?

5. Maak ’n reghoek met enige ses stukke. Op hoeveel verskillende maniere kan jy dit doen?

6. Maak ’n reghoek met enige sewe stukke. Op hoeveel verskillende maniere kan jy dit doen?