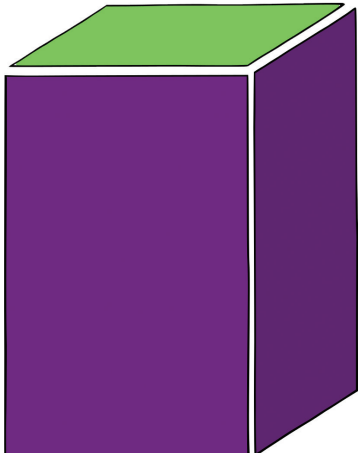

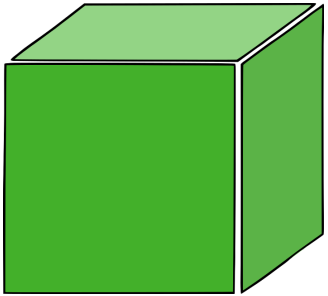

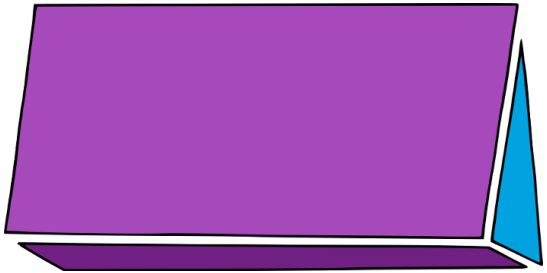

Bou.

Noem al die vorms wat jy gebruik het om elke voorwerp te maak.
Hoeveel van elke vorm het jy gebruik om elke voorwerp te maak?

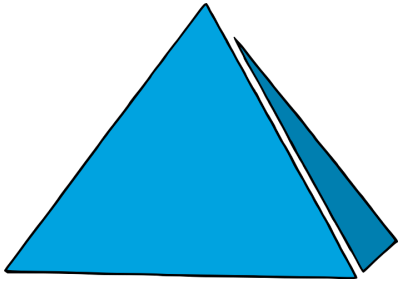

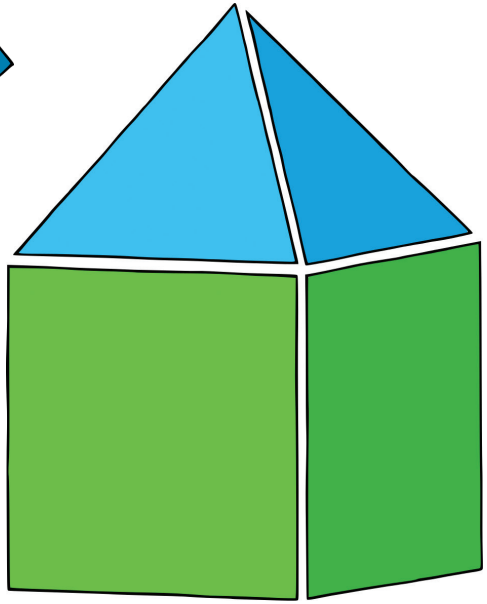

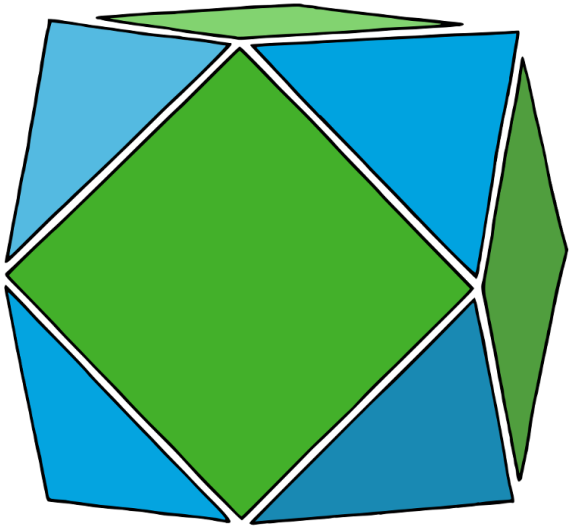

Bou.

Noem al die vorms wat jy gebruik het om elke voorwerp te maak.
Hoeveel van elke vorm het jy gebruik om elke voorwerp te maak?

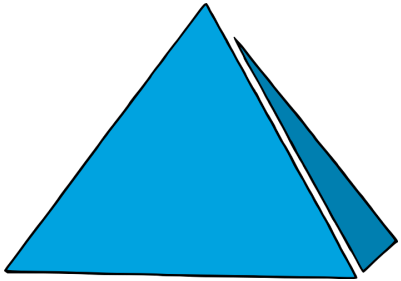

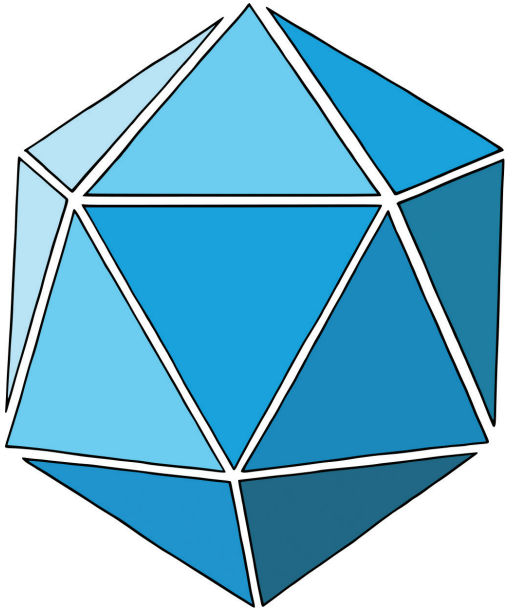

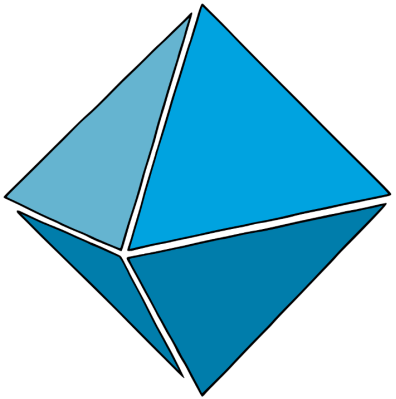

Bou.

Noem al die vorms wat jy gebruik het om elke voorwerp te maak.
Hoeveel van elke vorm het jy gebruik om elke voorwerp te maak?

Wat is dieselfde en wat is verskillend aan hierdie voorwerpe?

Bou.

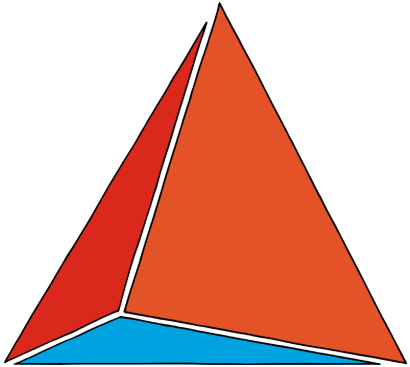

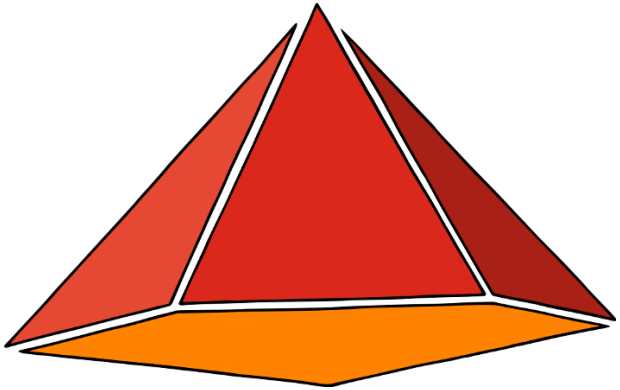

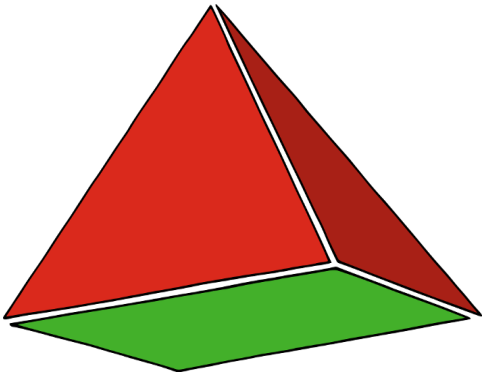

Noem al die vorms wat jy gebruik het om elke voorwerp te maak.
Hoeveel van elke vorm het jy gebruik om elke voorwerp te maak?

Wat is dieselfde en wat is verskillend aan hierdie voorwerpe?

Bou.

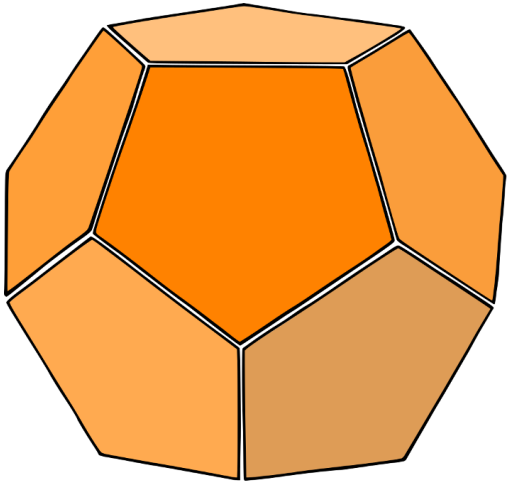

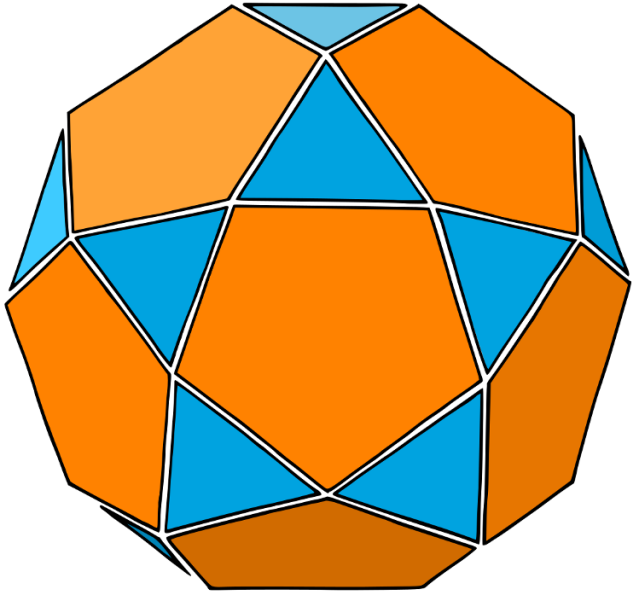

Noem al die vorms wat jy gebruik het om elke voorwerp te maak.
Hoeveel van elke vorm het jy gebruik om elke voorwerp te maak?

Wat is dieselfde en wat is verskillend aan hierdie voorwerpe?

Bou.

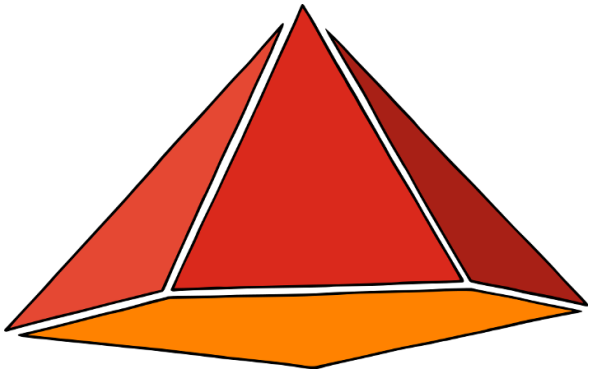

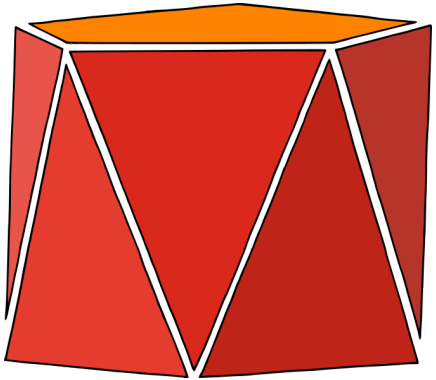

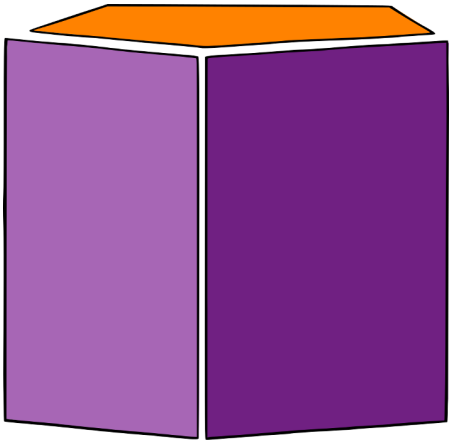

Noem al die vorms wat jy gebruik het om elke voorwerp te maak.
Hoeveel van elke vorm het jy gebruik om elke voorwerp te maak?

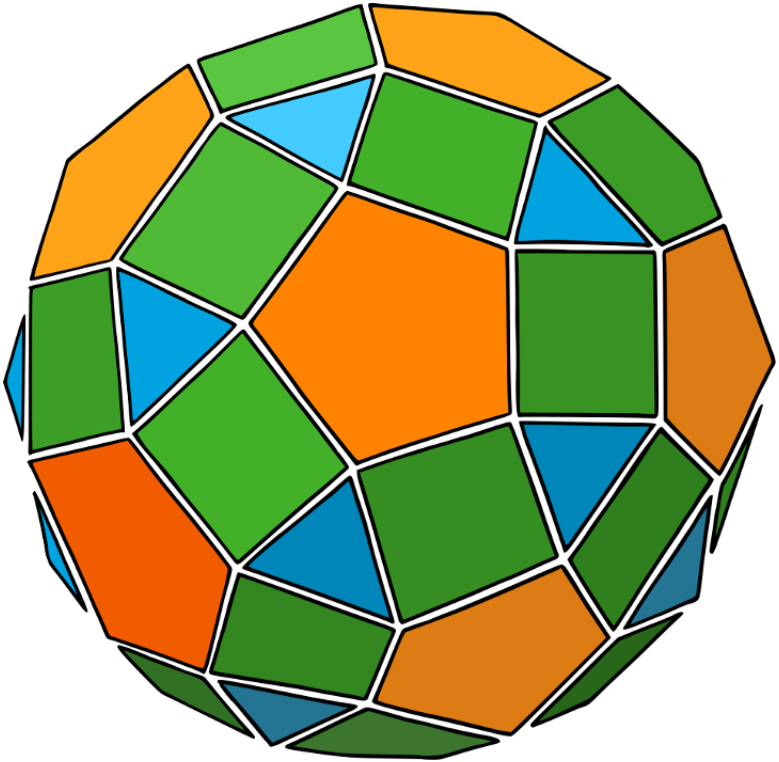

Wat is dieselfde en wat is verskillend aan hierdie voorwerpe?

Bou.

Noem al die vorms wat jy gebruik het om hierdie voorwerp te maak.
Hoeveel van elke vorm het jy gebruik om hierdie voorwerp te maak?

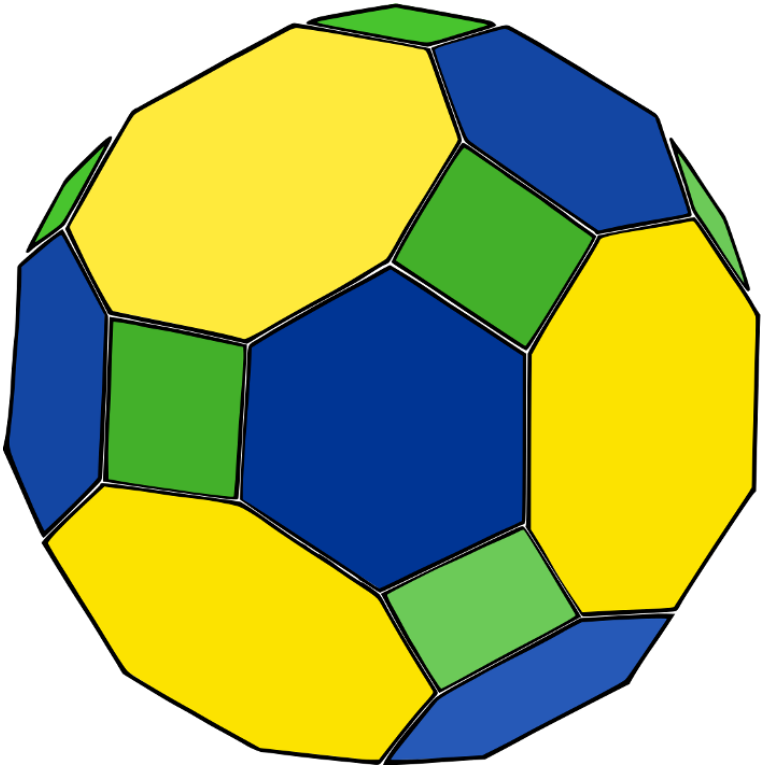

Bou.

Noem al die vorms wat jy gebruik het om hierdie voorwerp te maak.
Hoeveel van elke vorm het jy gebruik om hierdie voorwerp te maak?

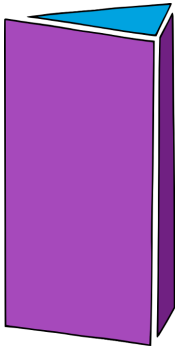

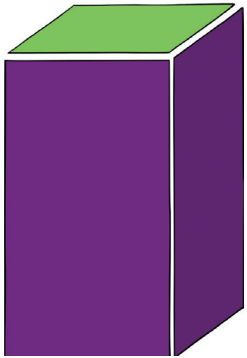

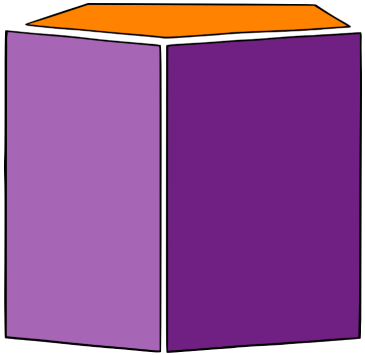

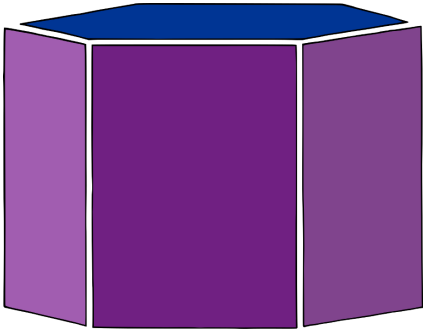

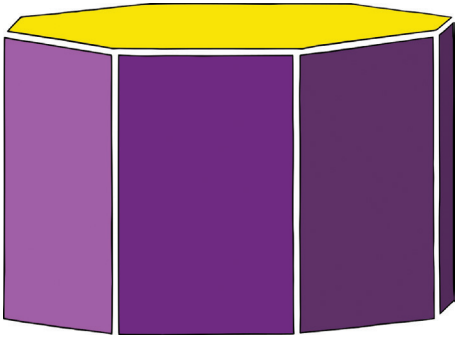

Bou.

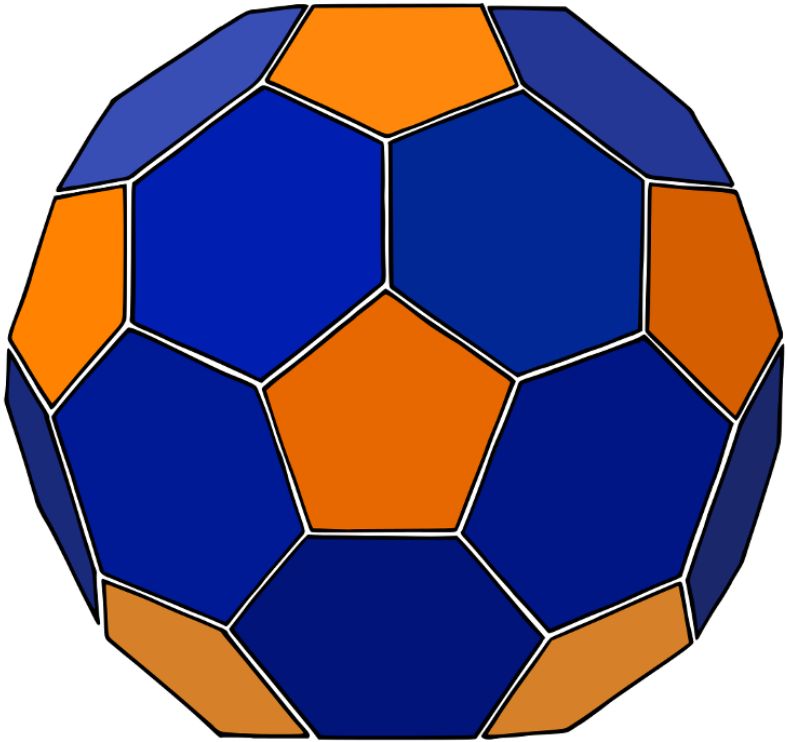

Noem al die vorms wat jy gebruik het om elke voorwerp te maak.
Hoeveel van elke vorm het jy gebruik om elke voorwerp te maak?

Wat is dieselfde en wat is verskillend aan hierdie voorwerpe?

Bou.

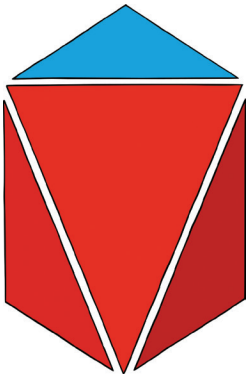

Noem al die vorms wat jy gebruik het om hierdie voorwerp te maak.
Hoeveel van elke vorm het jy gebruik om hierdie voorwerp te maak?

Bou.

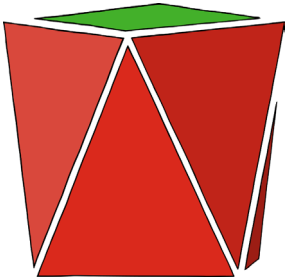

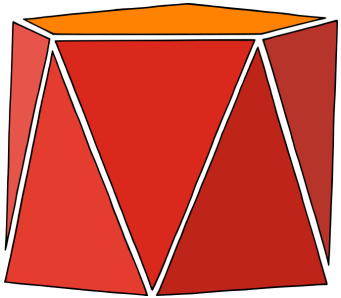

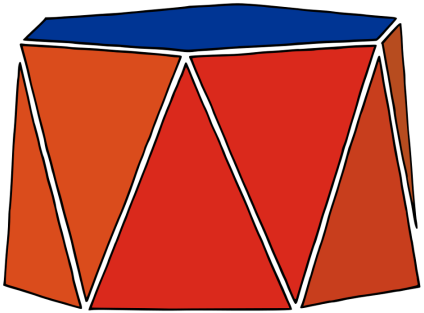

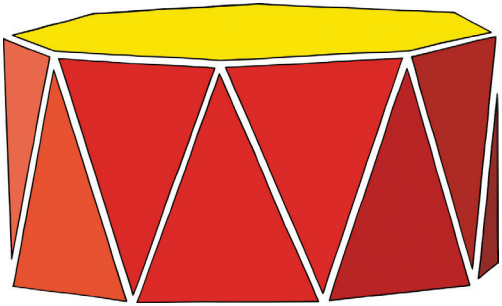

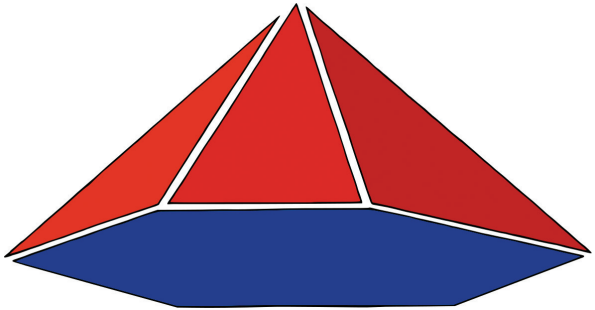

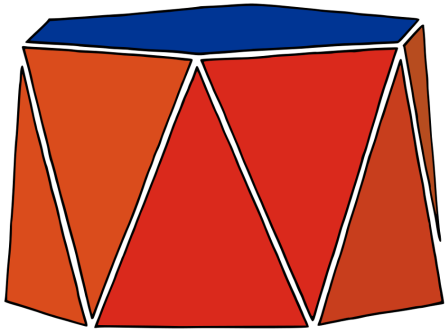

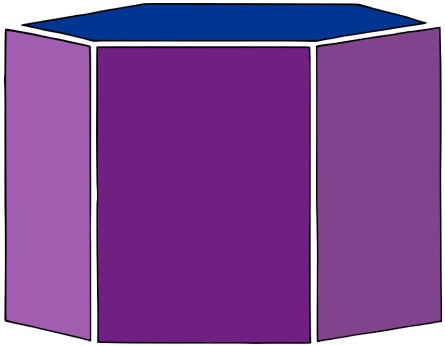

Noem al die vorms wat jy gebruik het om elke voorwerp te maak.
Hoeveel van elke vorm het jy gebruik om elke voorwerp te maak?

Wat is dieselfde en wat is verskillend aan hierdie voorwerpe?

Bou.

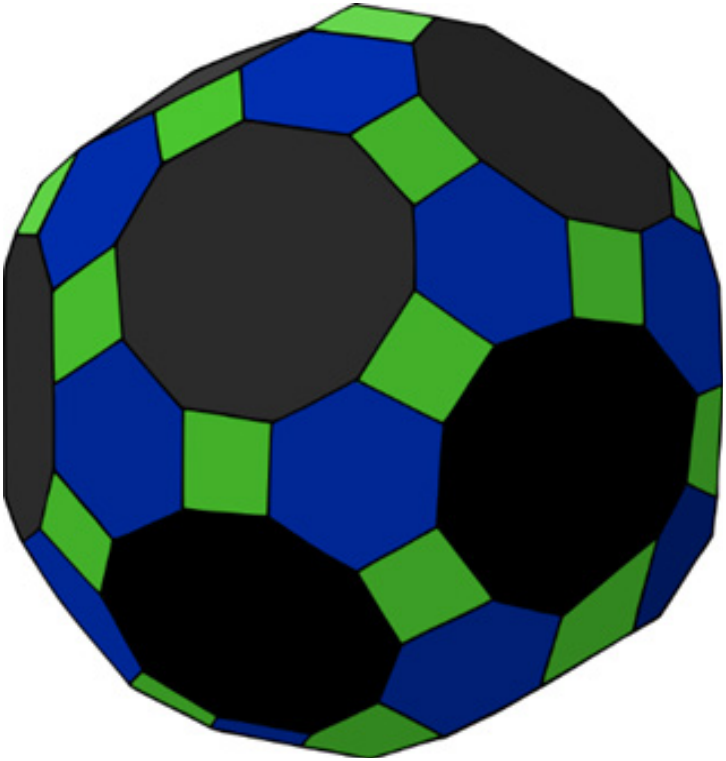

Noem al die vorms wat jy gebruik het om elke voorwerp te maak.
Hoeveel van elke vorm het jy gebruik om elke voorwerp te maak?

Wat is dieselfde en wat is verskillend aan hierdie voorwerpe?

Bou.

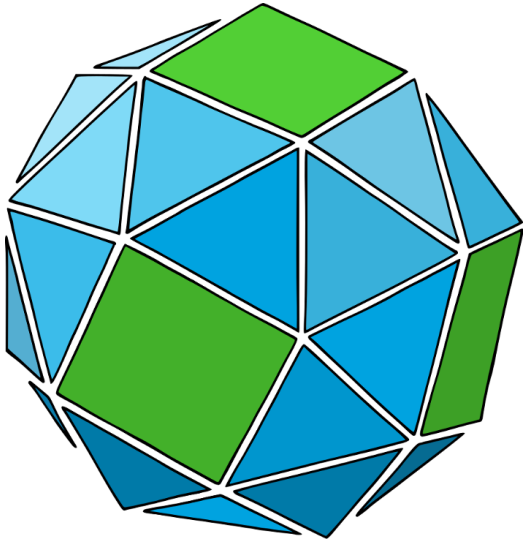

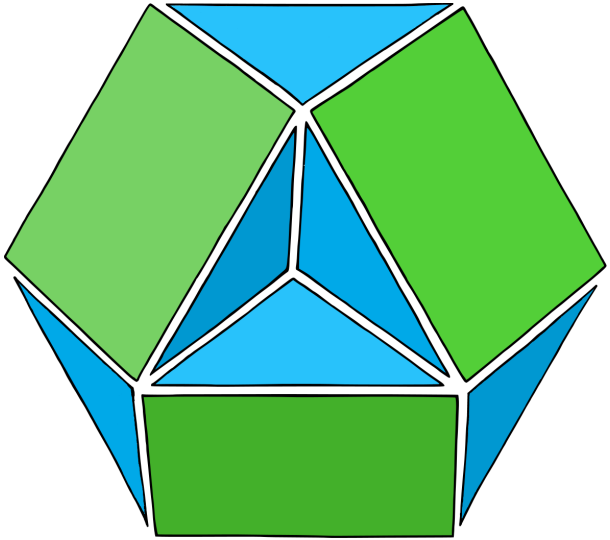

Noem al die vorms wat jy gebruik het om hierdie voorwerp te maak.
Hoeveel van elke vorm het jy gebruik om hierdie voorwerp te maak?

Bou.

Noem al die vorms wat jy gebruik het om elke voorwerp te maak.
Hoeveel van elke vorm het jy gebruik om elke voorwerp te maak?

Wat is dieselfde en wat is verskillend aan hierdie voorwerpe?

Bou.

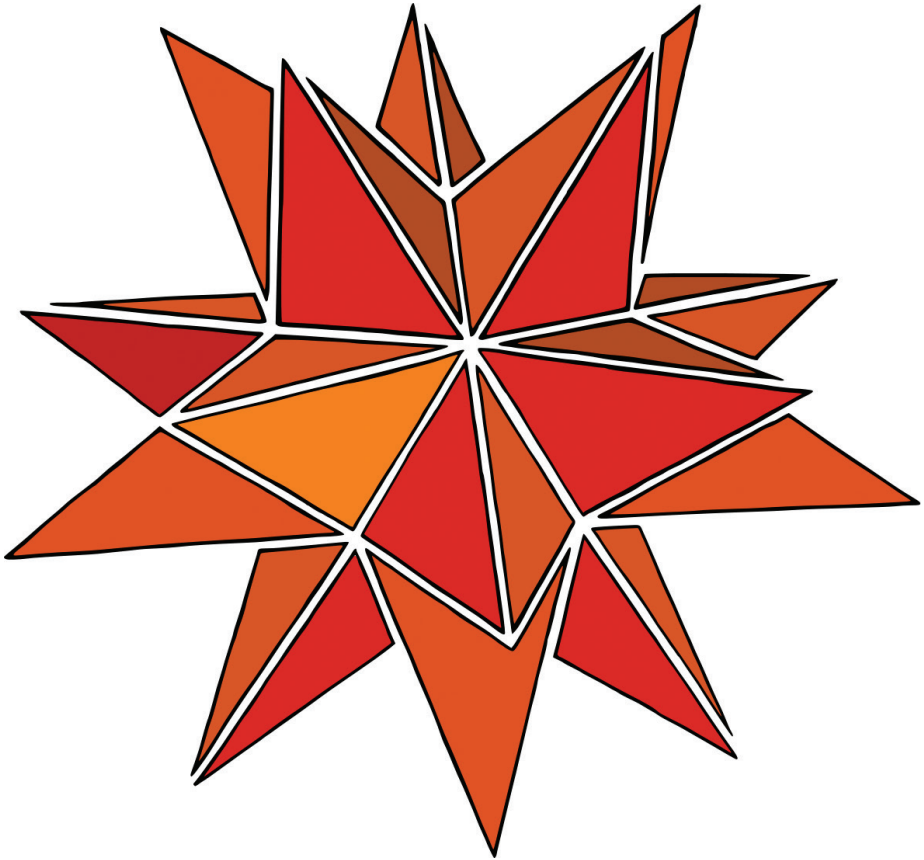

Bou.

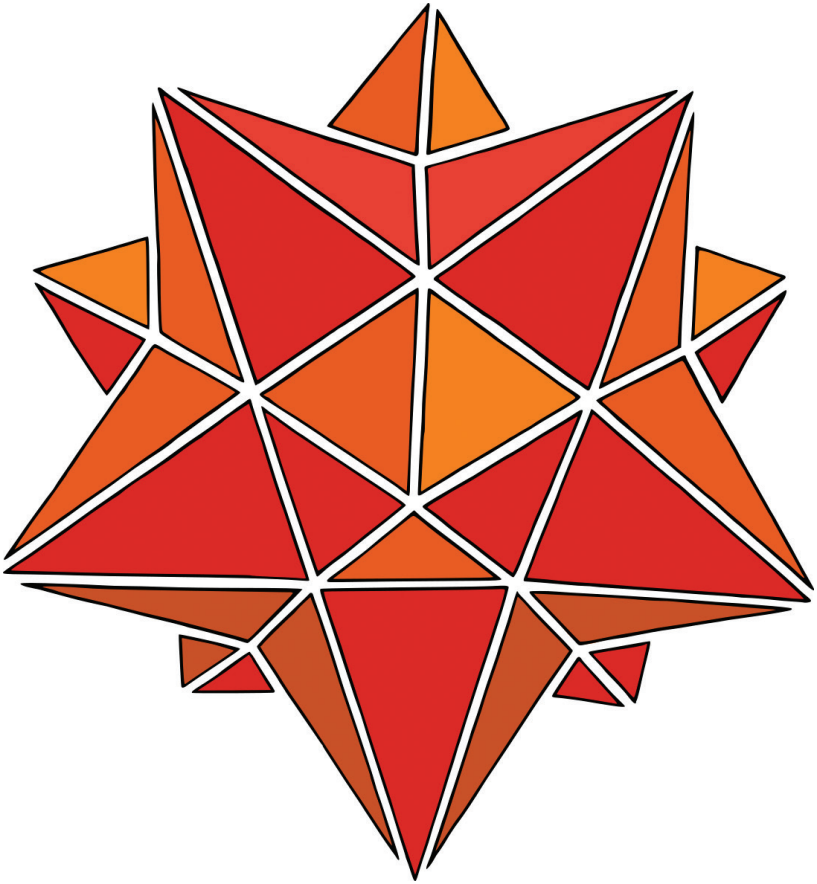

Bou.

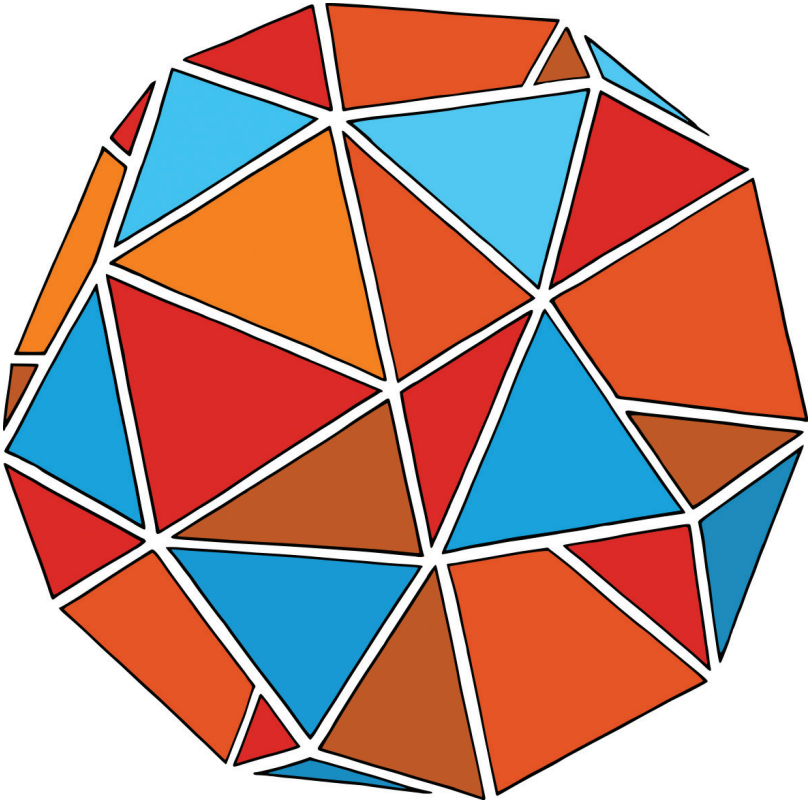

Bou.

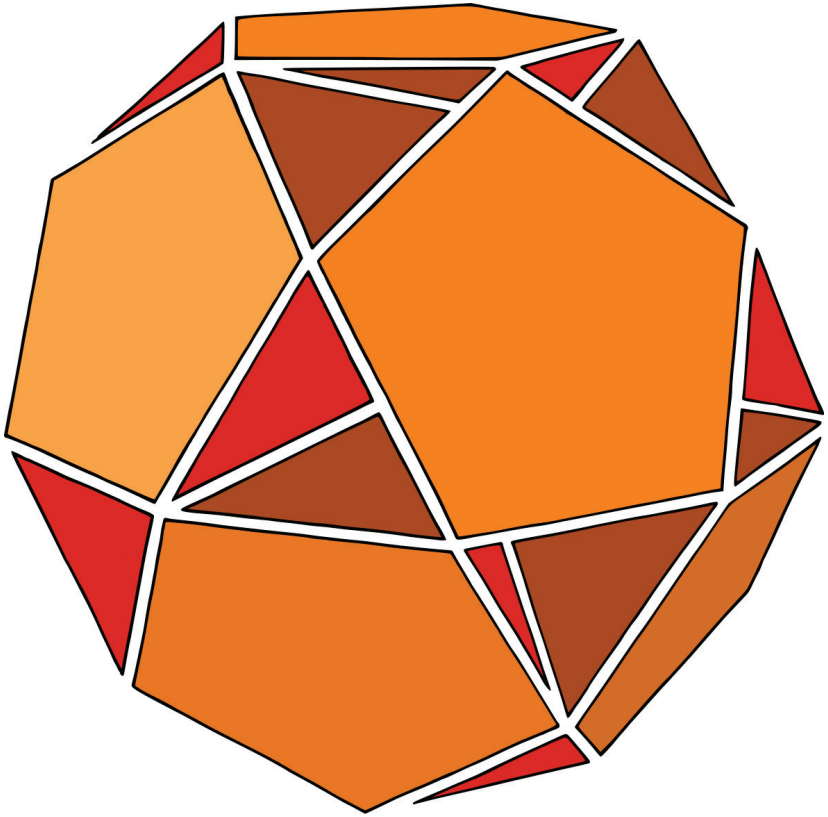